Pracovní listy pro 1. třídu

maminkám.cz

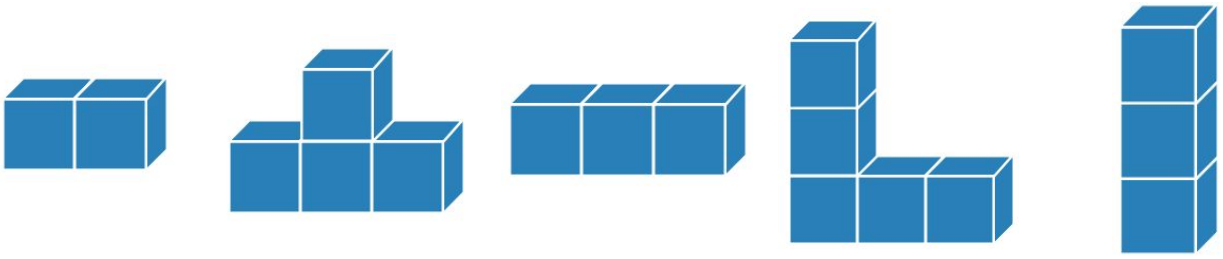

A. Spoj každou stavbu se správným plánem.

3	1	1

3

1	1

1	2	1

1	1	1

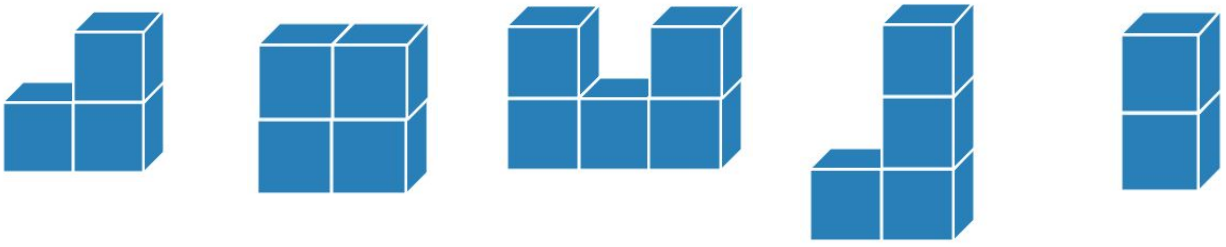

B. Zapiš plán pro každou stavbu.

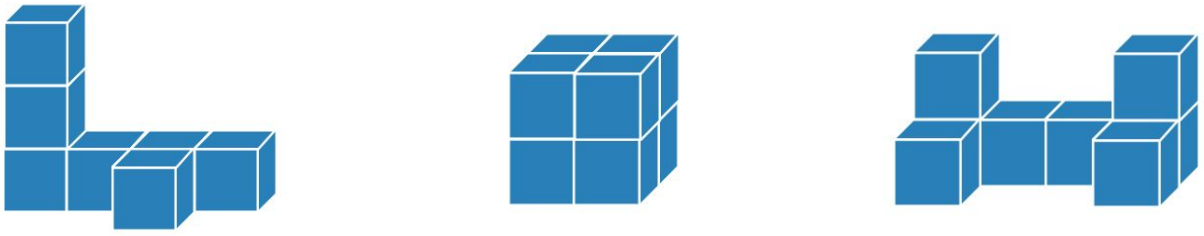

C. Kolik kostek bylo třeba na tyto stavby? Nápověda: Každá kostka leží buď na zemi nebo na jiné kostce.

___ kostek ___ kostek ___ kostek

Icons by icons8.