Pracovní listy pro 1. třídu

maminkám.cz

A. Rozděl obrázky do dvou stejně početných skupin a zapiš příklad.

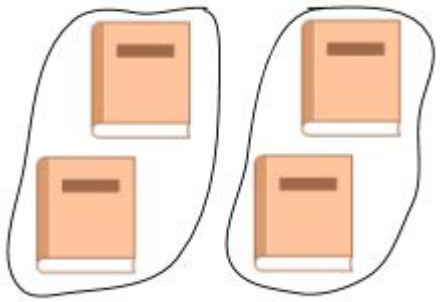	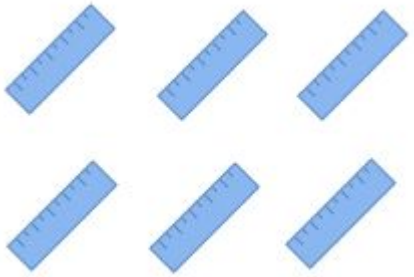
2 + 2 = 4	__ + __ = __
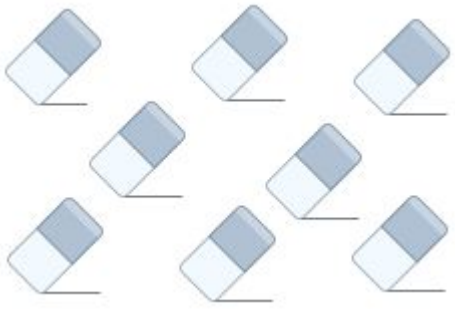	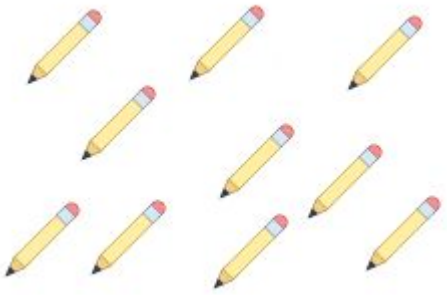
__ + __ = __	__ + __ = __

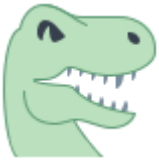

B. Číslo nahoře je součtem čísel pod ním. Doplň chybějící čísla.

	2						
1	1	3	3	5	5		
						10	8
4	4	2	2	5			4

Icons by icons8.